Classe : ……

**Contrôle 2**

NOM : ……

Date : …. / …. / 20….

Prénom : ……

# Mesures (> 1000)

/ 20

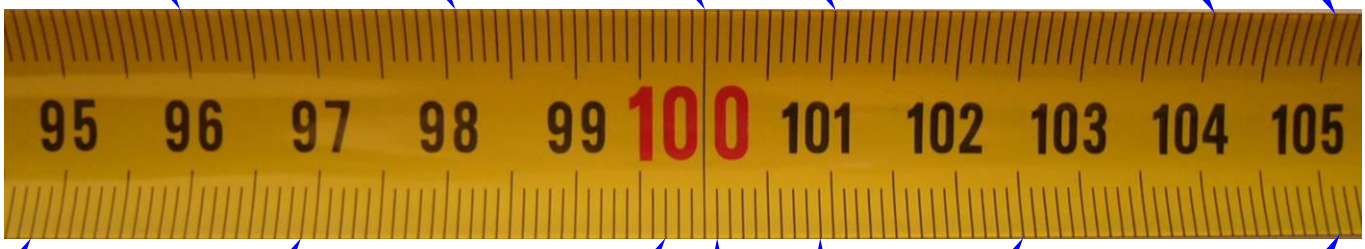

❖ Inscrivez les **dimensions** indiquées par les flèches :

/ 6
-3/faute

❖ Repérez par un **trait fin vertical** les dimensions suivantes : **981 ; 1011 ; 1035 ; 1209 mm.**

/ 3

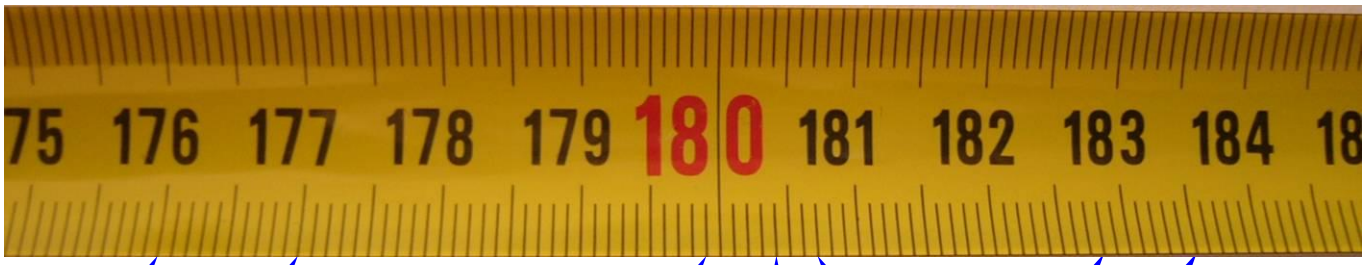

❖ Inscrivez les **dimensions** indiquées par les flèches :

/ 5
-2/faute

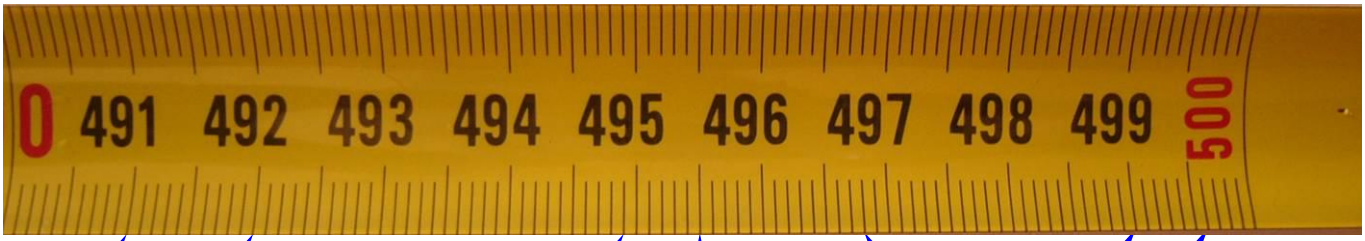

❖ Inscrivez les **dimensions** indiquées par les flèches :

/ 5
-2/faute

❖ Quelle est la **plus grande mesure** que l'on peut effectuer avec le mètre **ci-dessus** ? Donnez la réponse en **millimètres** et en **mètres** : …… .

/ 1